Guía de Pensamiento Matemático

Ámbito: Interacción y Comprensión del Entorno
Núcleo: Pensamiento Matemático. Capacidad:Razonamiento Lógico
Destreza: Contar-graficar-identificar

1.-

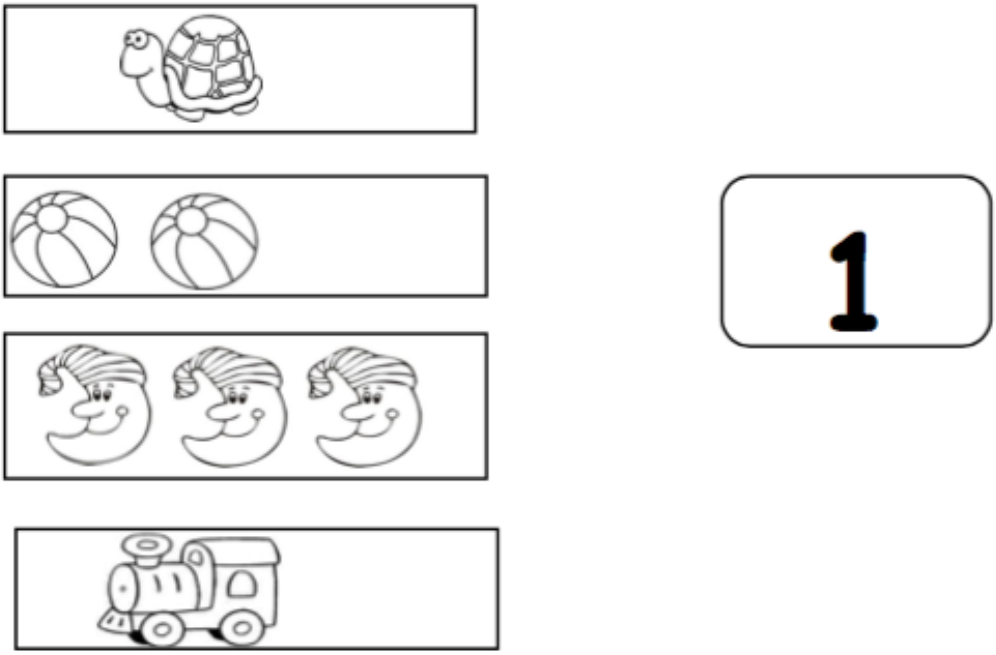

Observa los conjuntos y cuenta cada uno de los objetos.
- Une con una línea el conjunto que tiene un elemento con el número presentado.

Ejemplo: ★ ————1

2.-

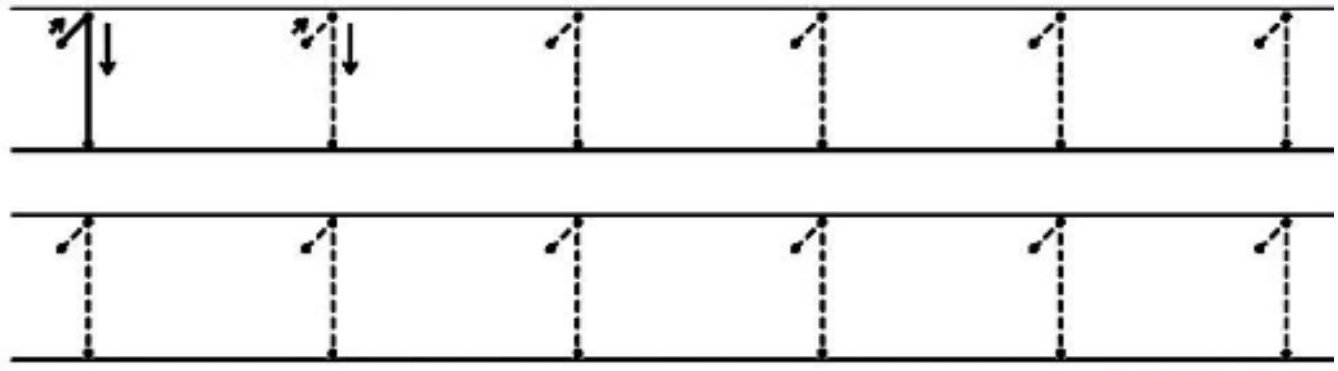

¿Qué número es? Ahora grafica el número 1 siguiendo las líneas punteadas.

3.-

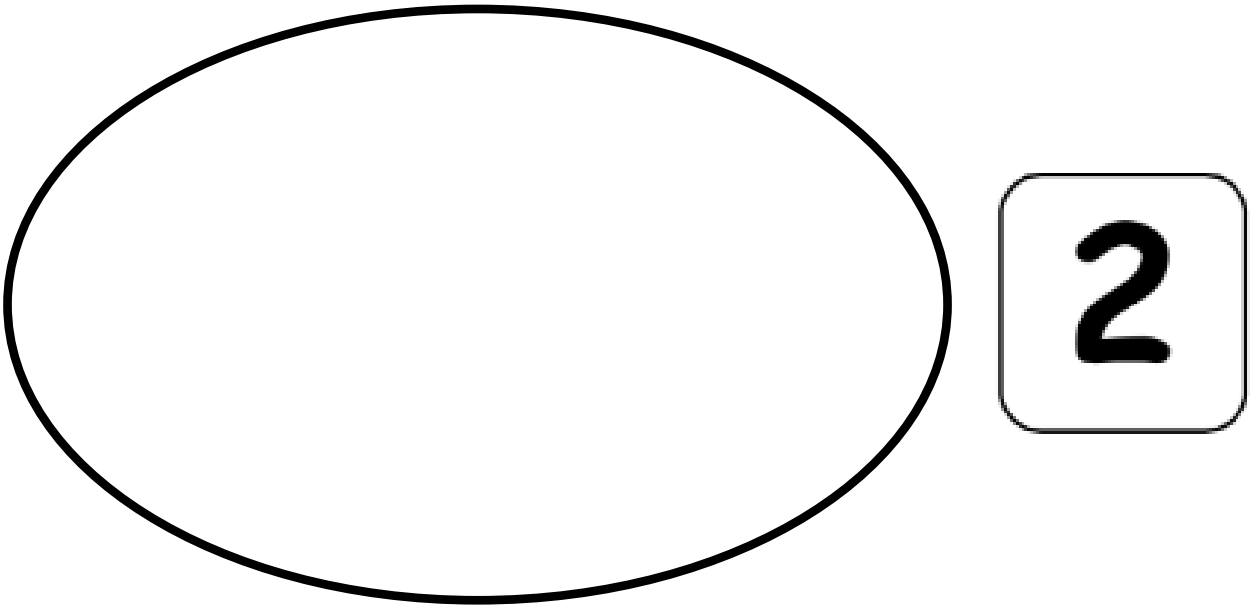

¿Qué número es, el que está en el recuadro? En el conjunto que esta vacío dibuja 2 elementos.

4.-

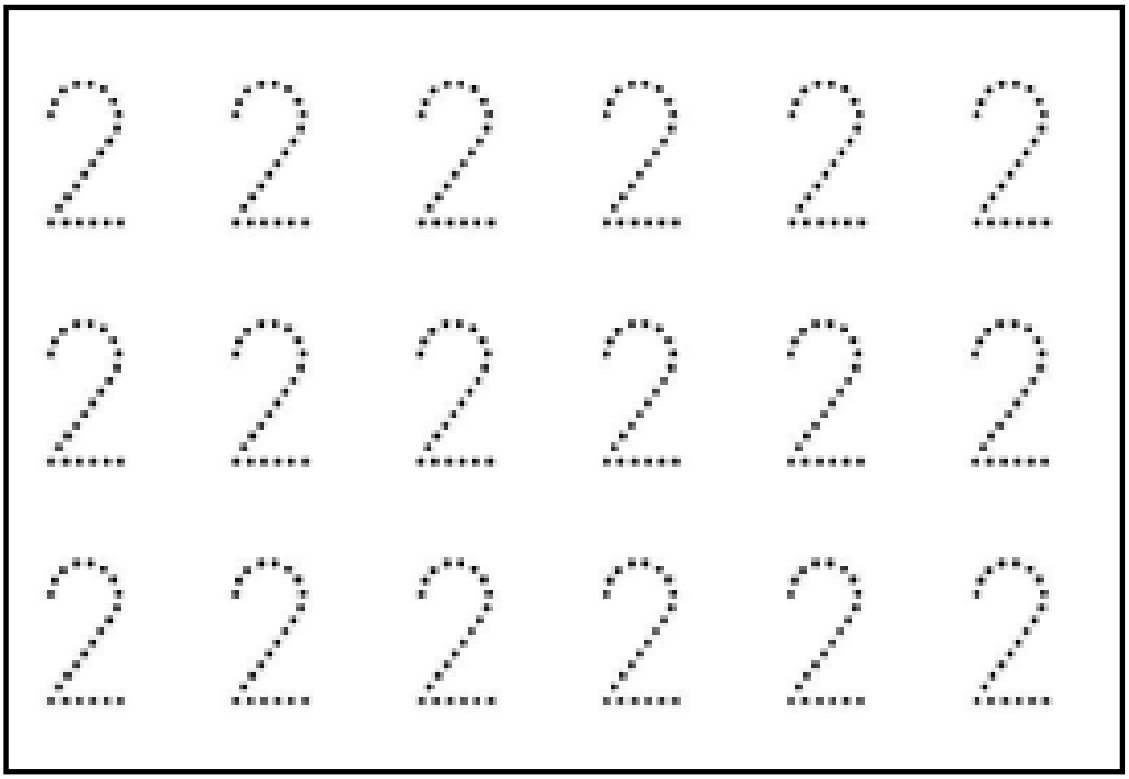

Grafica el número 2 siguiendo la línea punteada.

5.-

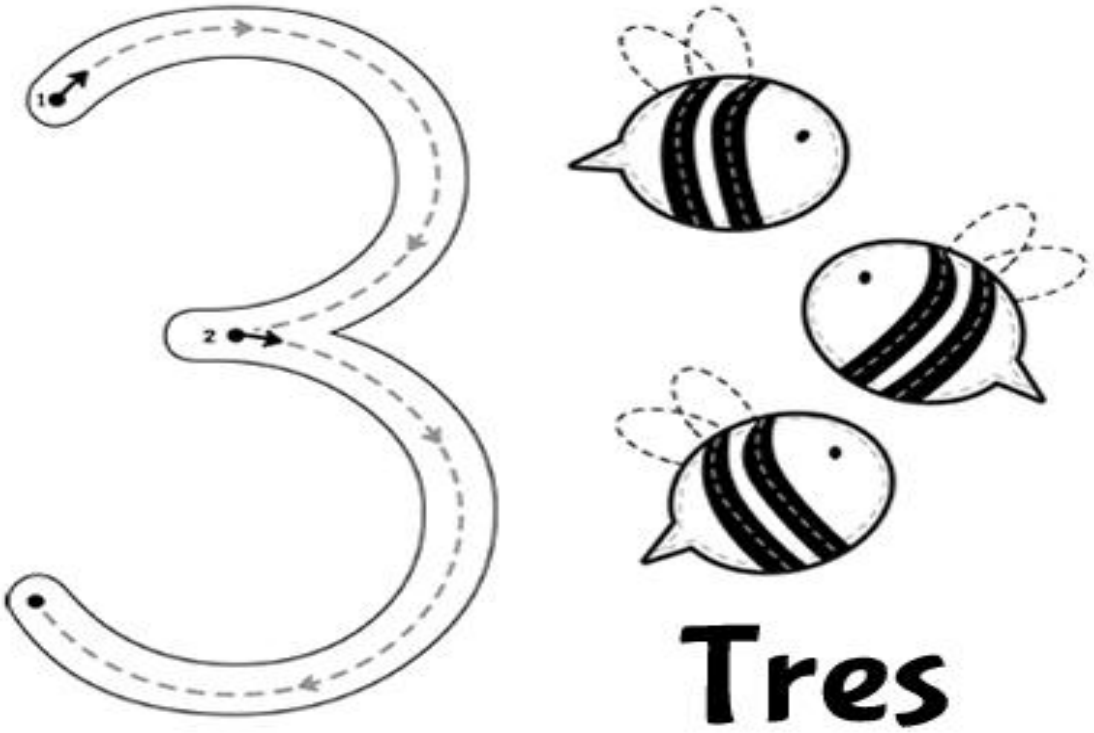

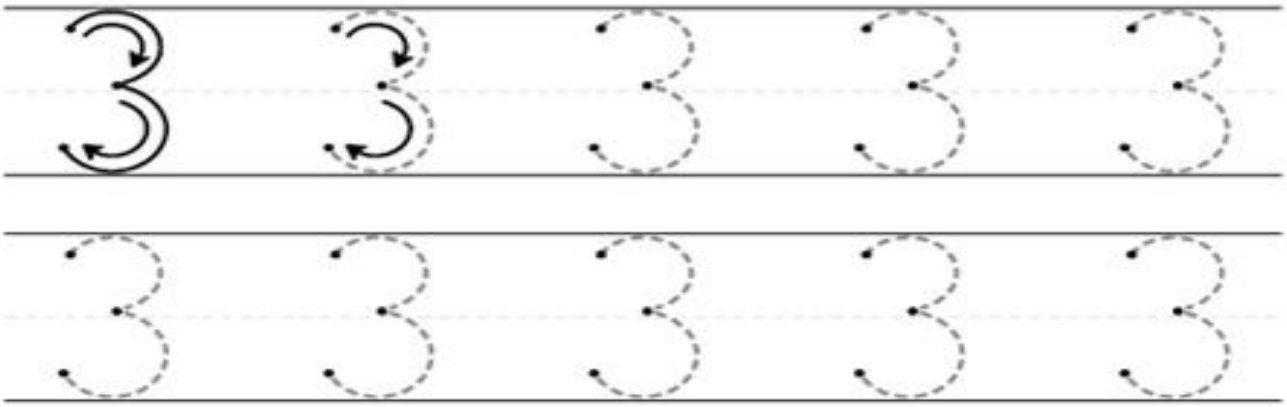

Repasa con tu dedo índice el número 3 grande y después con tu lápiz grafito, cuenta la cantidad de abejas ¿cuántas hay?, por último repasa por las líneas punteadas los números 3.

6.-

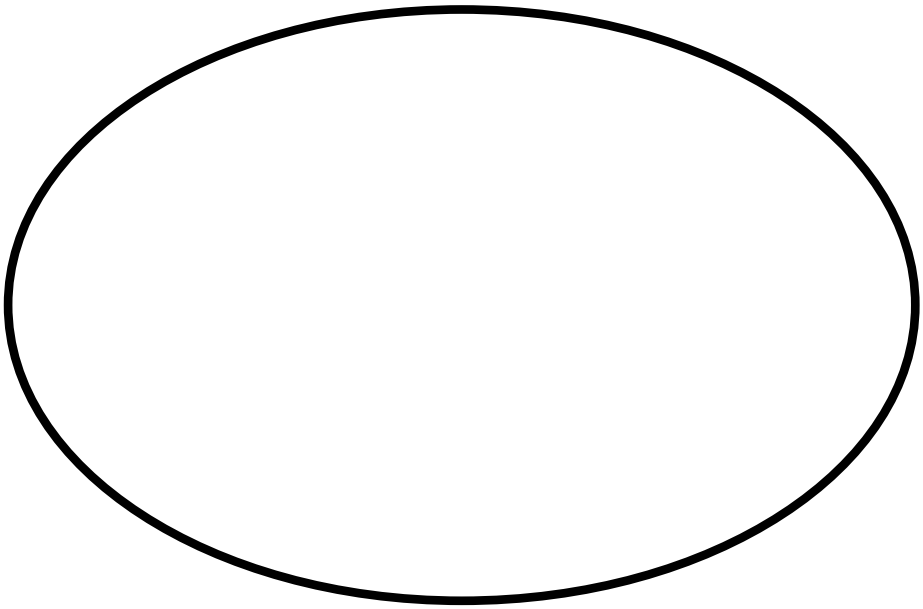

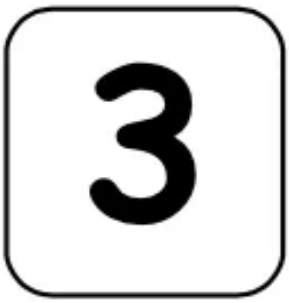

Dibujar 3 elementos en el conjunto vacío.

7.-

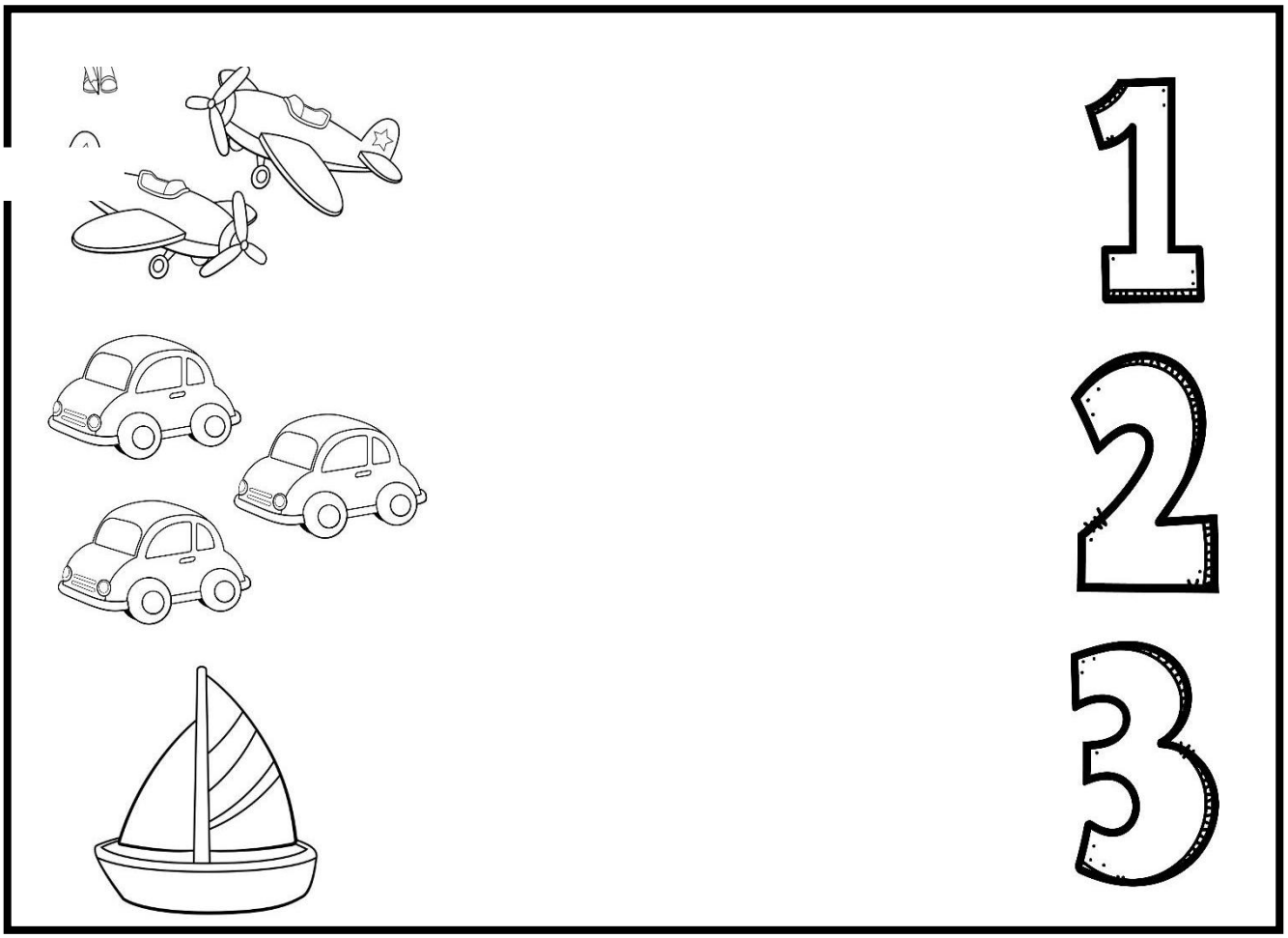

Cuenta los aviones, los autos y el barco luego únelos con el número que corresponde.

8-

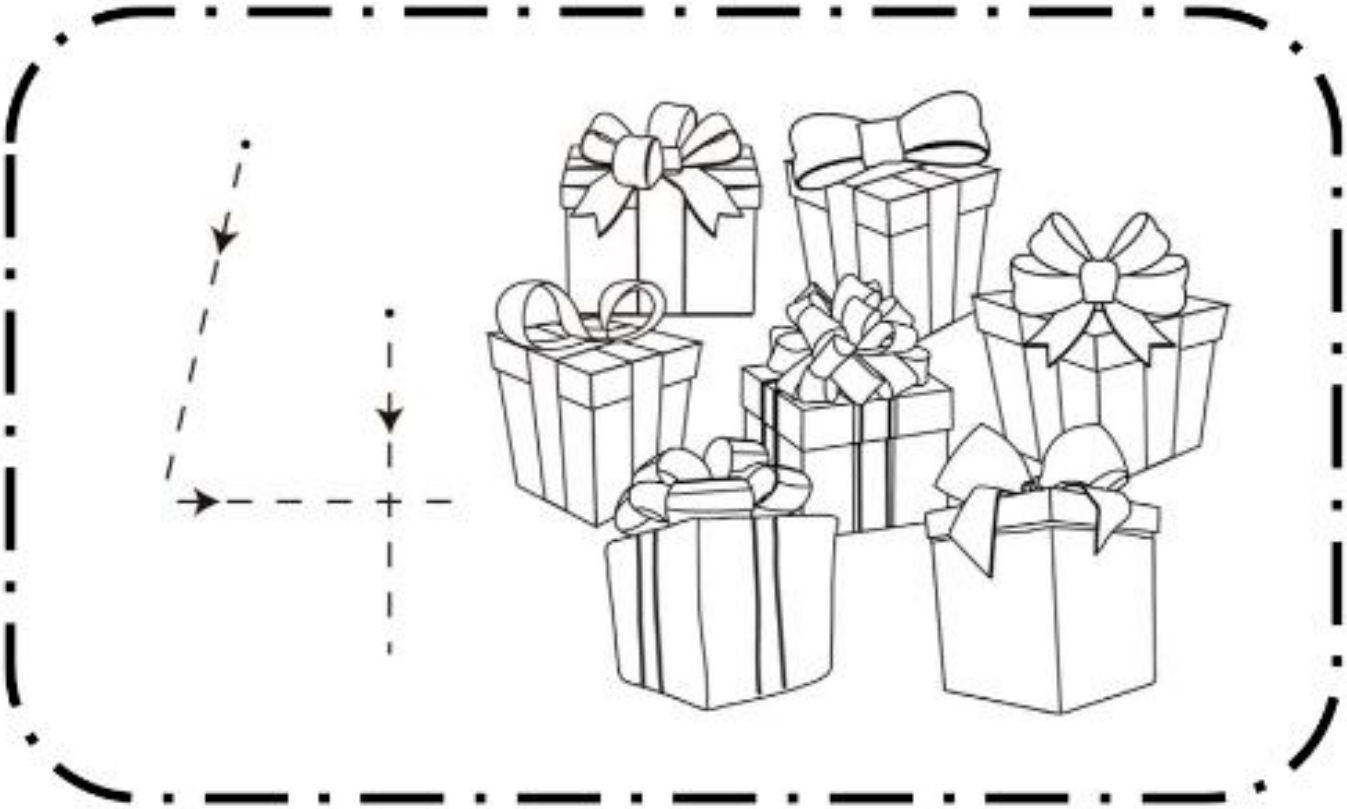

¿Conoces este número? ¿Cómo se llama? Este número es el número 4, repasa con tú dedo índice el número y luego colorea con plumones de diferentes colores, solo 4 regalos.

9.-

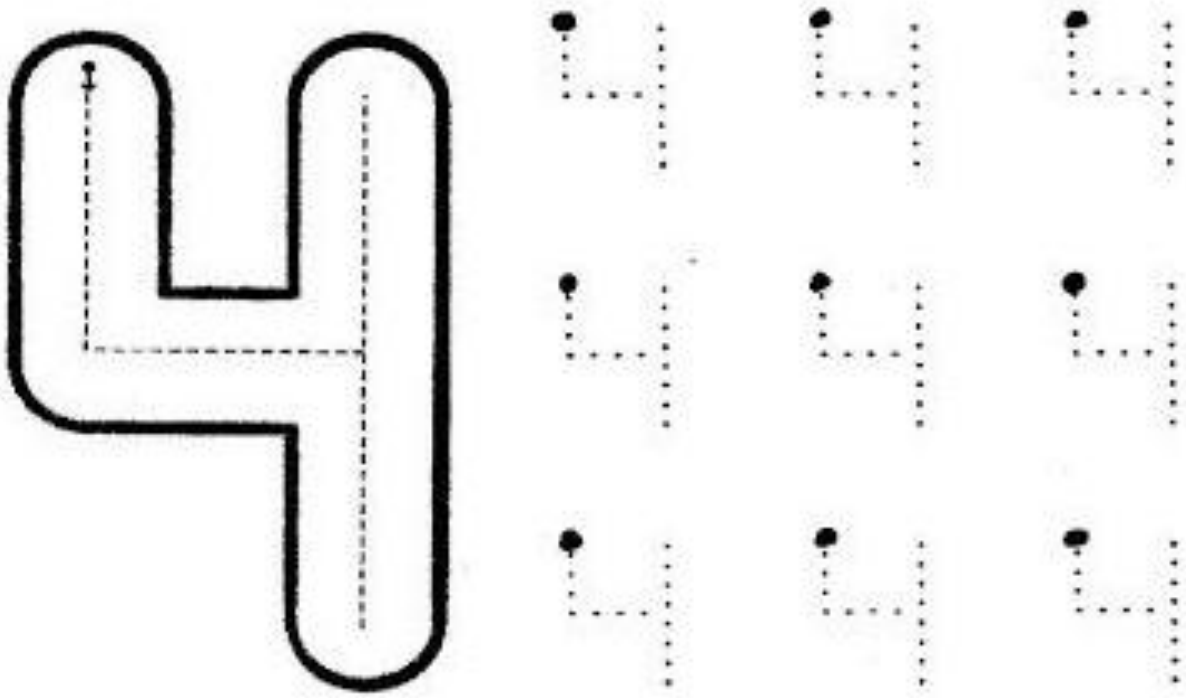

Grafica los números 4 con plumones de diferentes colores.

10.-

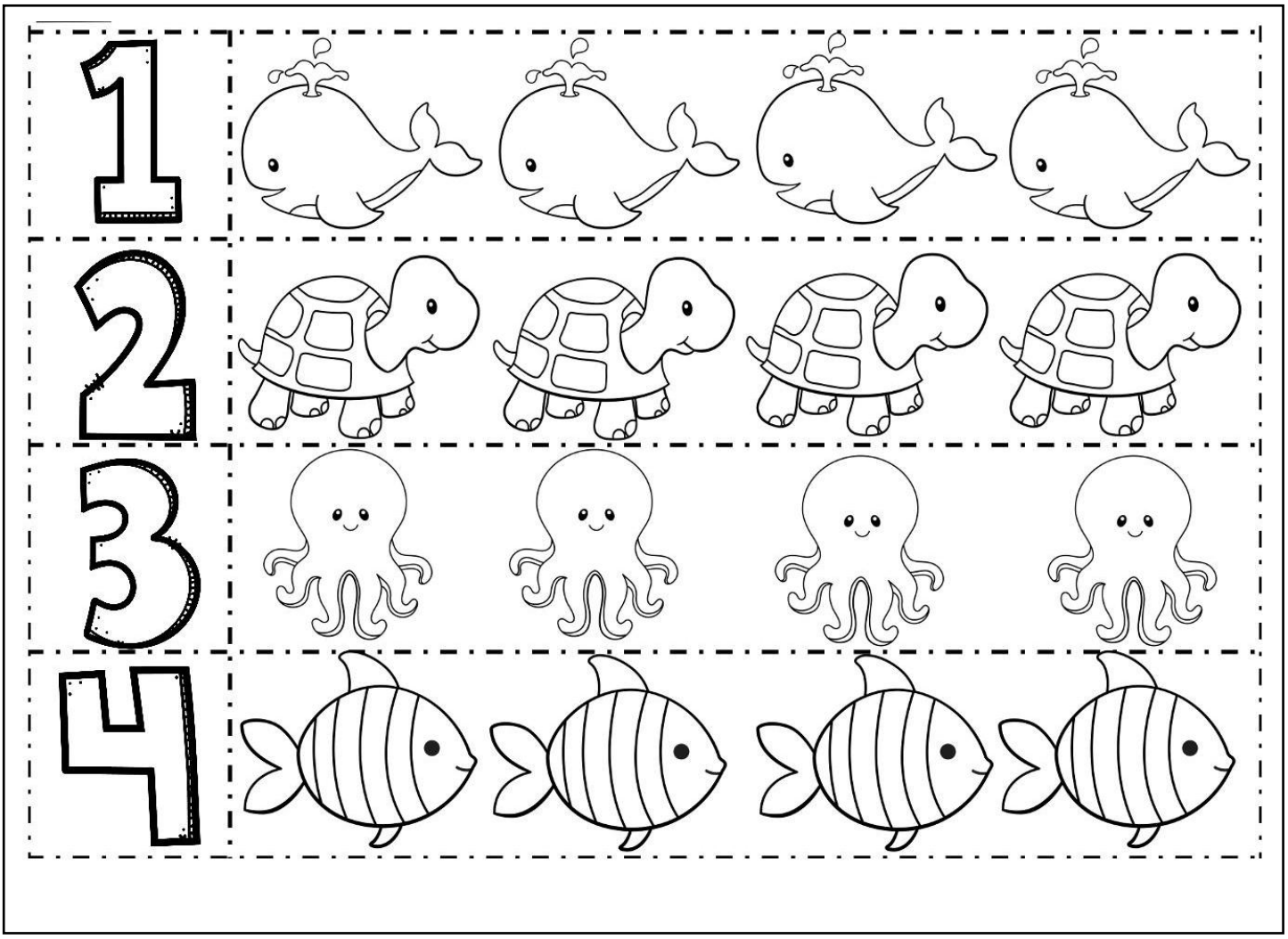

Colorea La cantidad de elementos que indica el número.